خرگوش ها باید از کدام راه بروند تا به هویج برسند؟ آن را با مداد مشخص کن

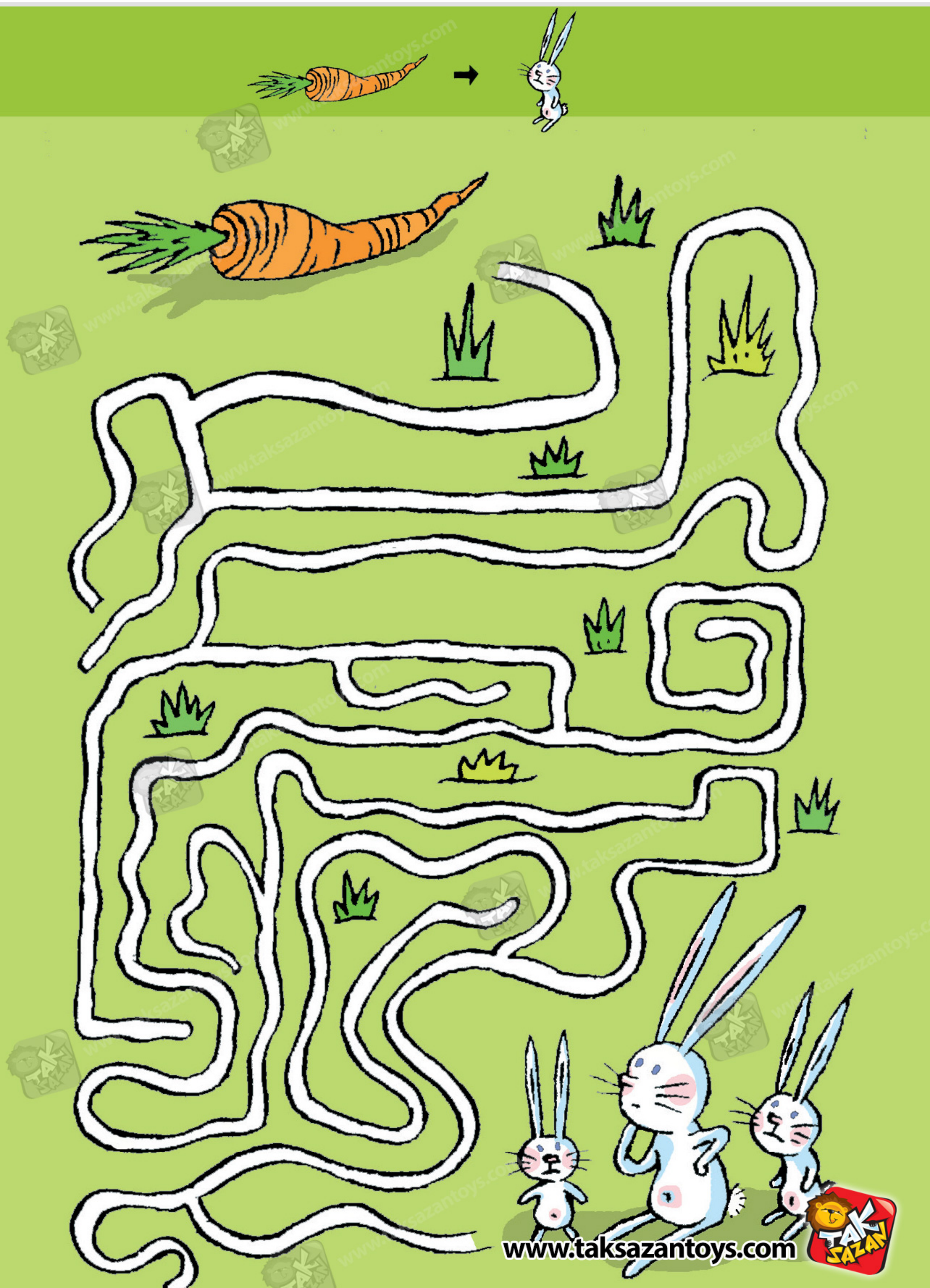

گربه باید از کدام راه برود تا به ماهی برسد؟ آن را با مداد مشخص کن

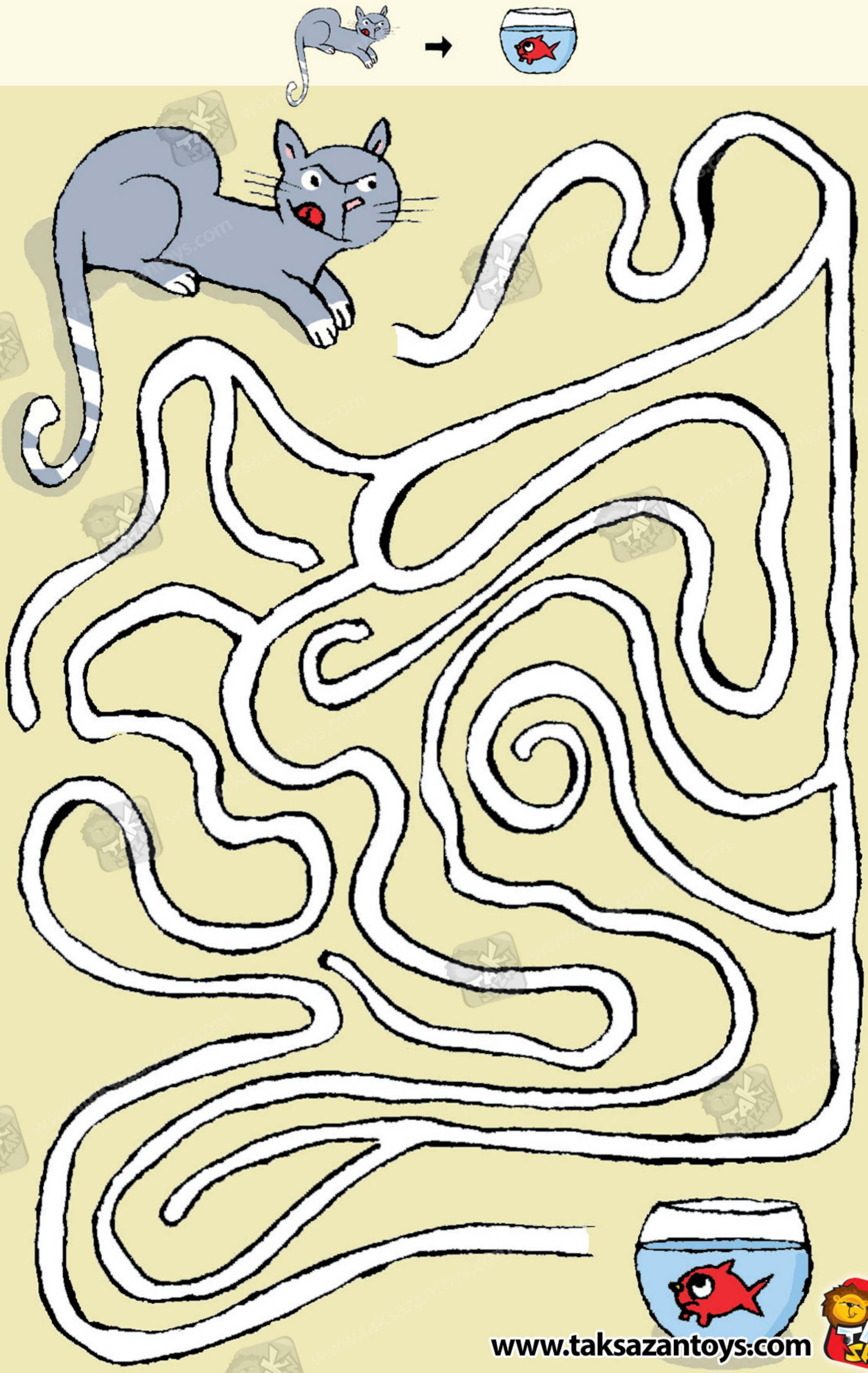

چکش باید از کدام راه برود تا به میخ برسد؟ آن را با مداد مشخص کن

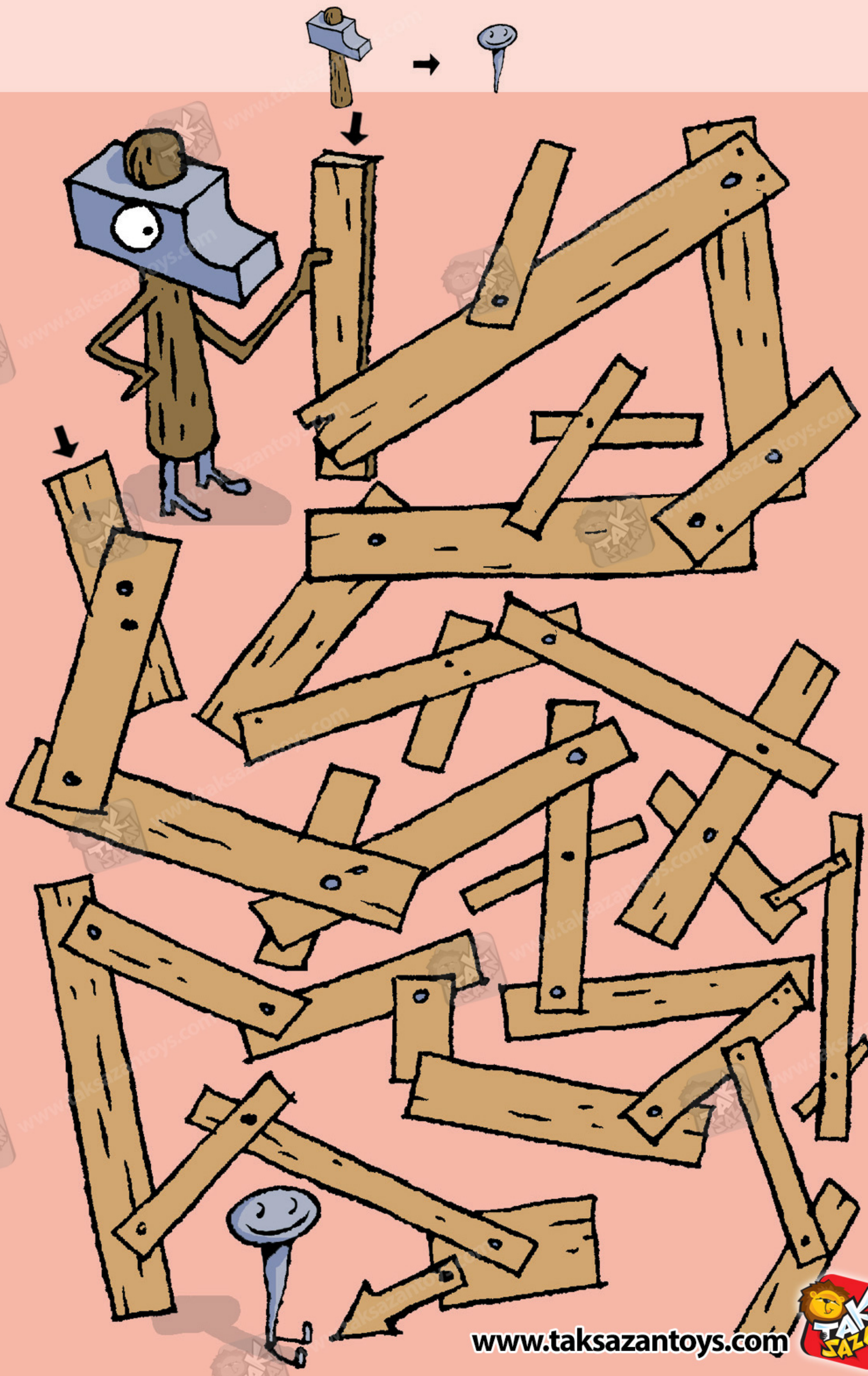

www.taksazantoys.com

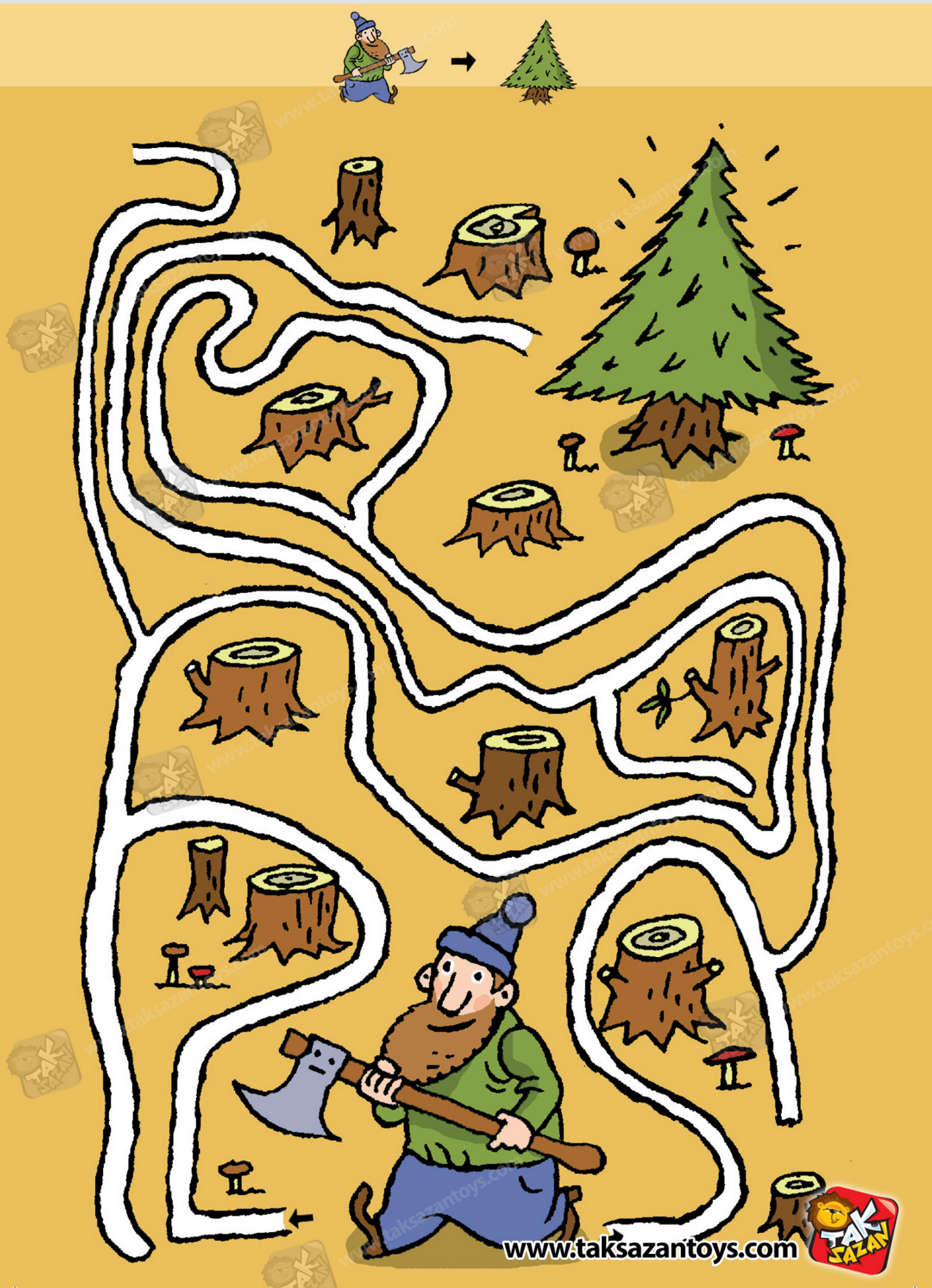

مرد باید از کدام راه برود تا به درخت کاج برسد؟ آن را با مداد مشخص کن

نخ بادبادک پسر کدام یکی است؟ آن را با مداد مشخص کن

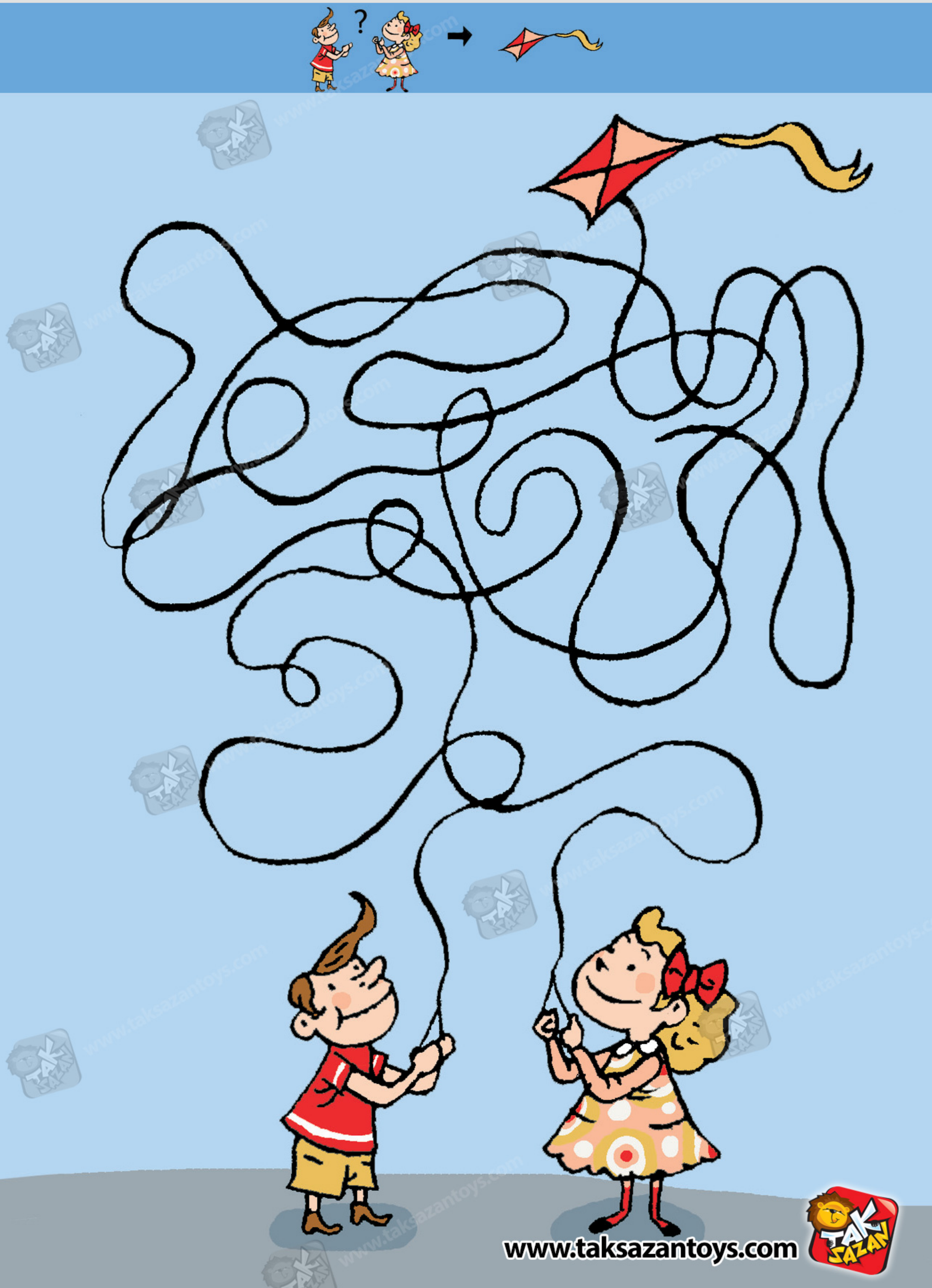

کدام سیم برق مربوط به چراغ مطالعه است؟ آن را با مداد مشخص کن

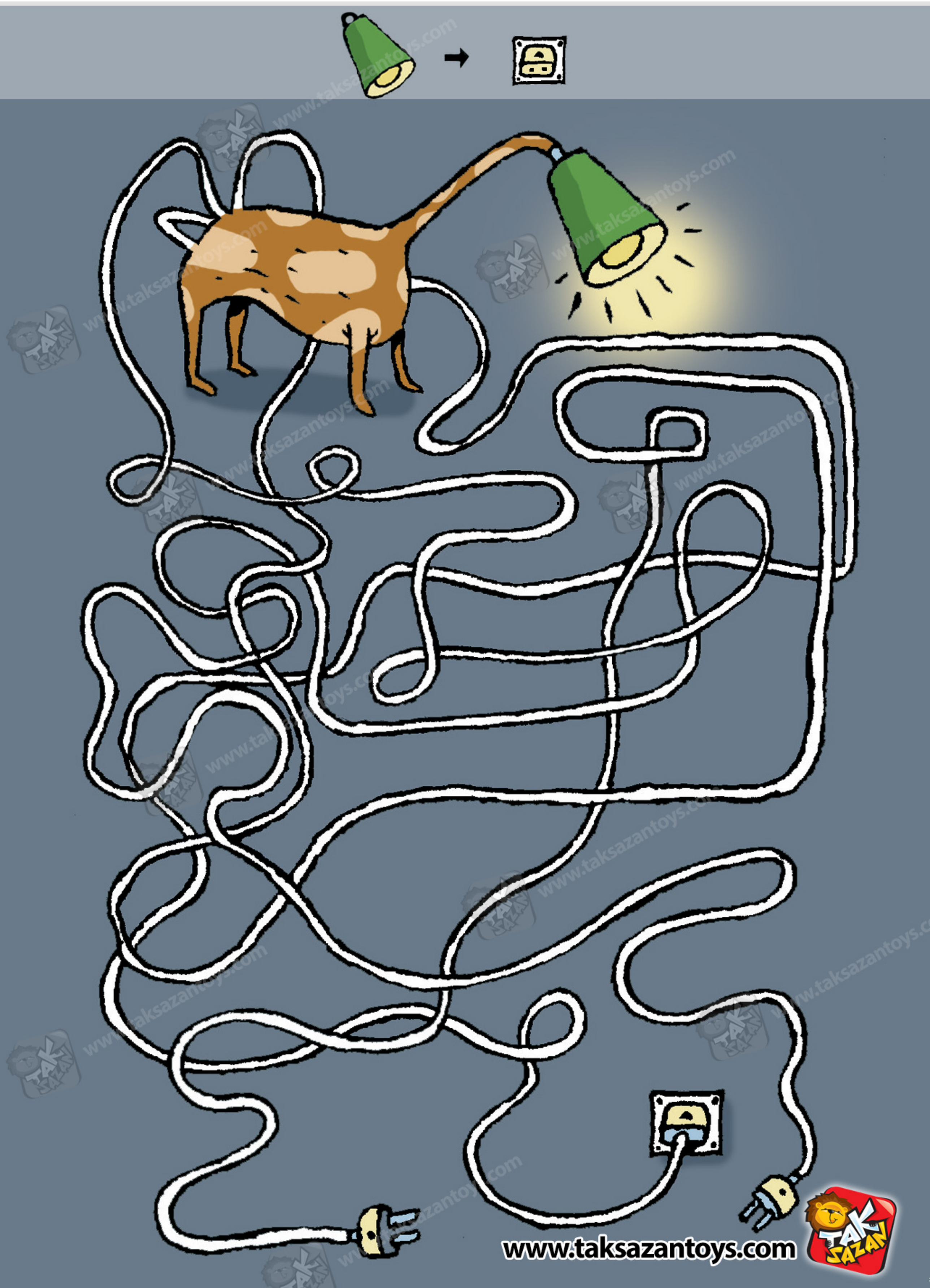

دختر کوچولو باید از کدام راه برود تا بتواند به گل رز برسد؟ آن را با مداد مشخص کن

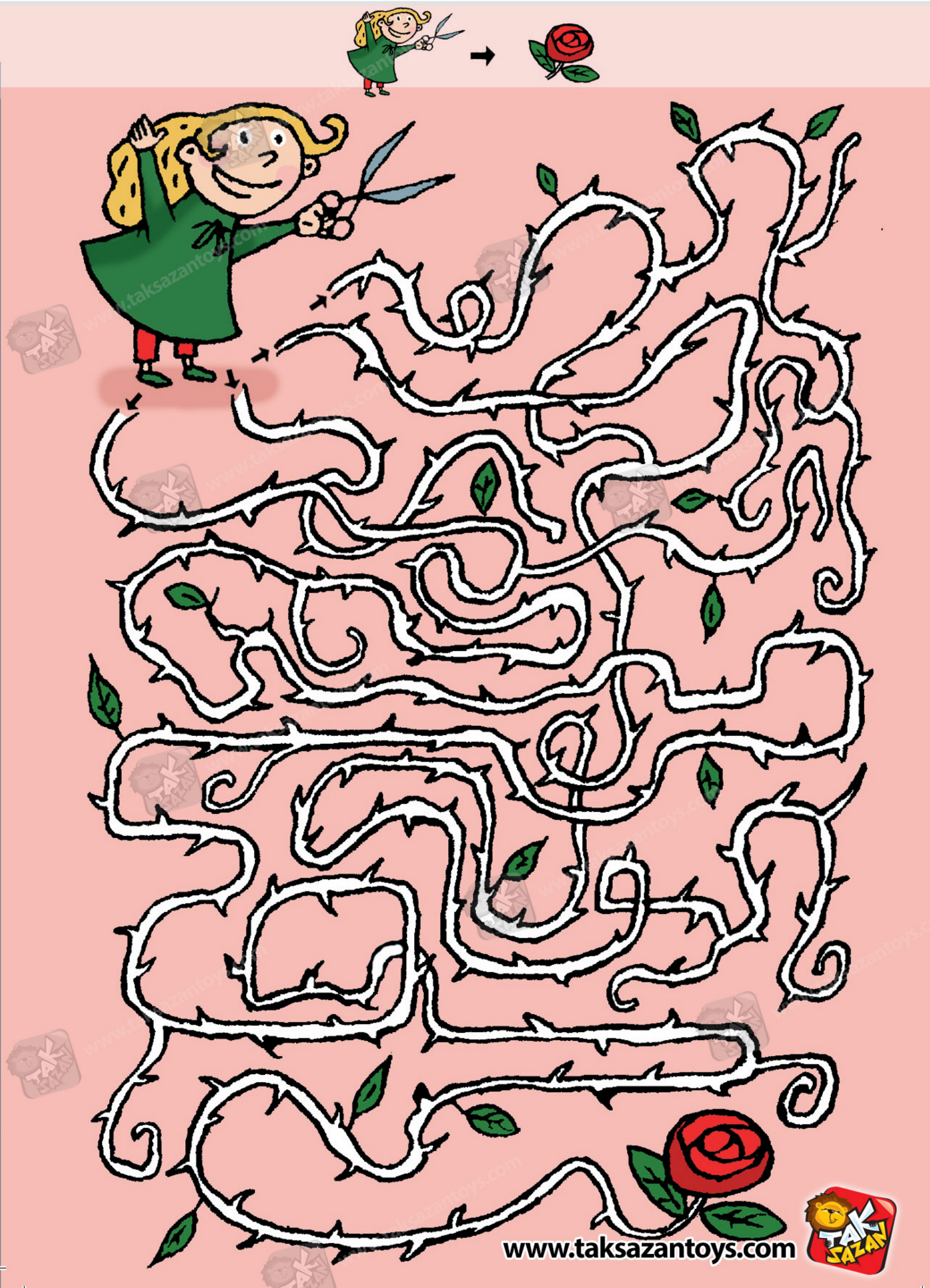

سنجاب باید از کدام راه برود تا به فندق برسد؟ آن را با مداد مشخص کن

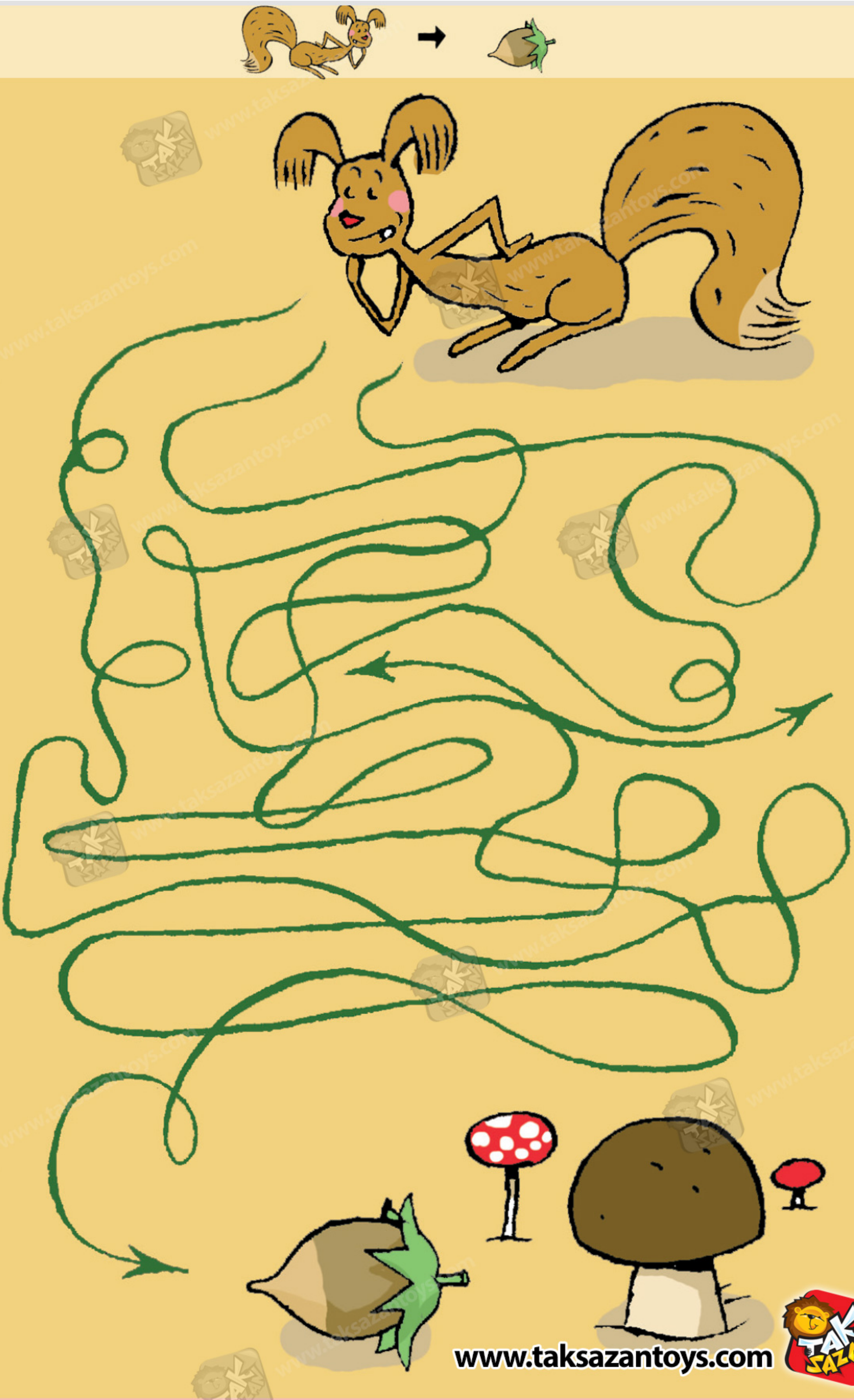

www.taksazantoys.com

مورچه خوار باید از کدام راه برود تا عینک خود را به دست آورد؟ آن را با مداد مشخص کن

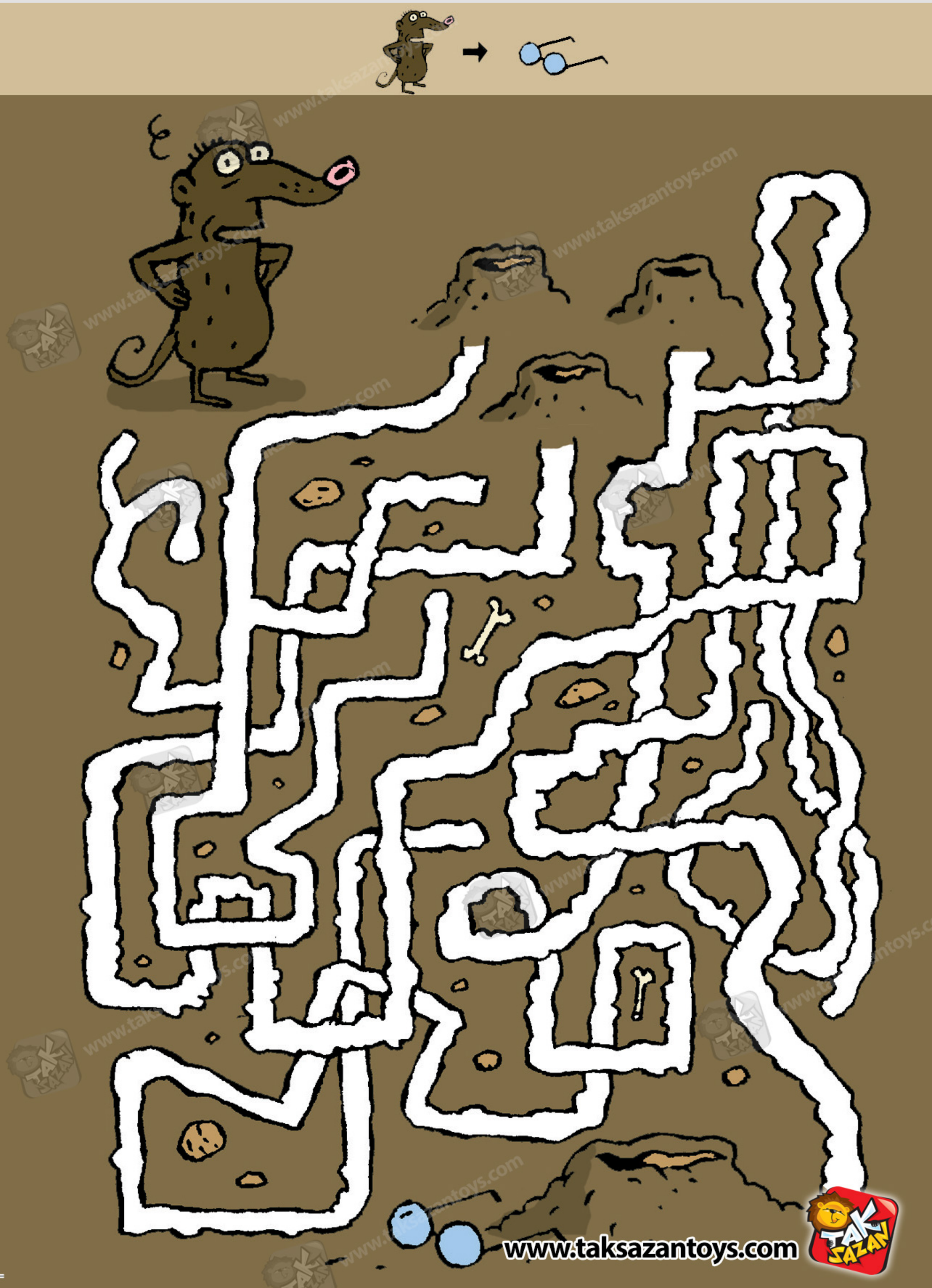

اردک باید از کدام راه برود تا به برکه آب برسد؟ آن را با مداد مشخص کن

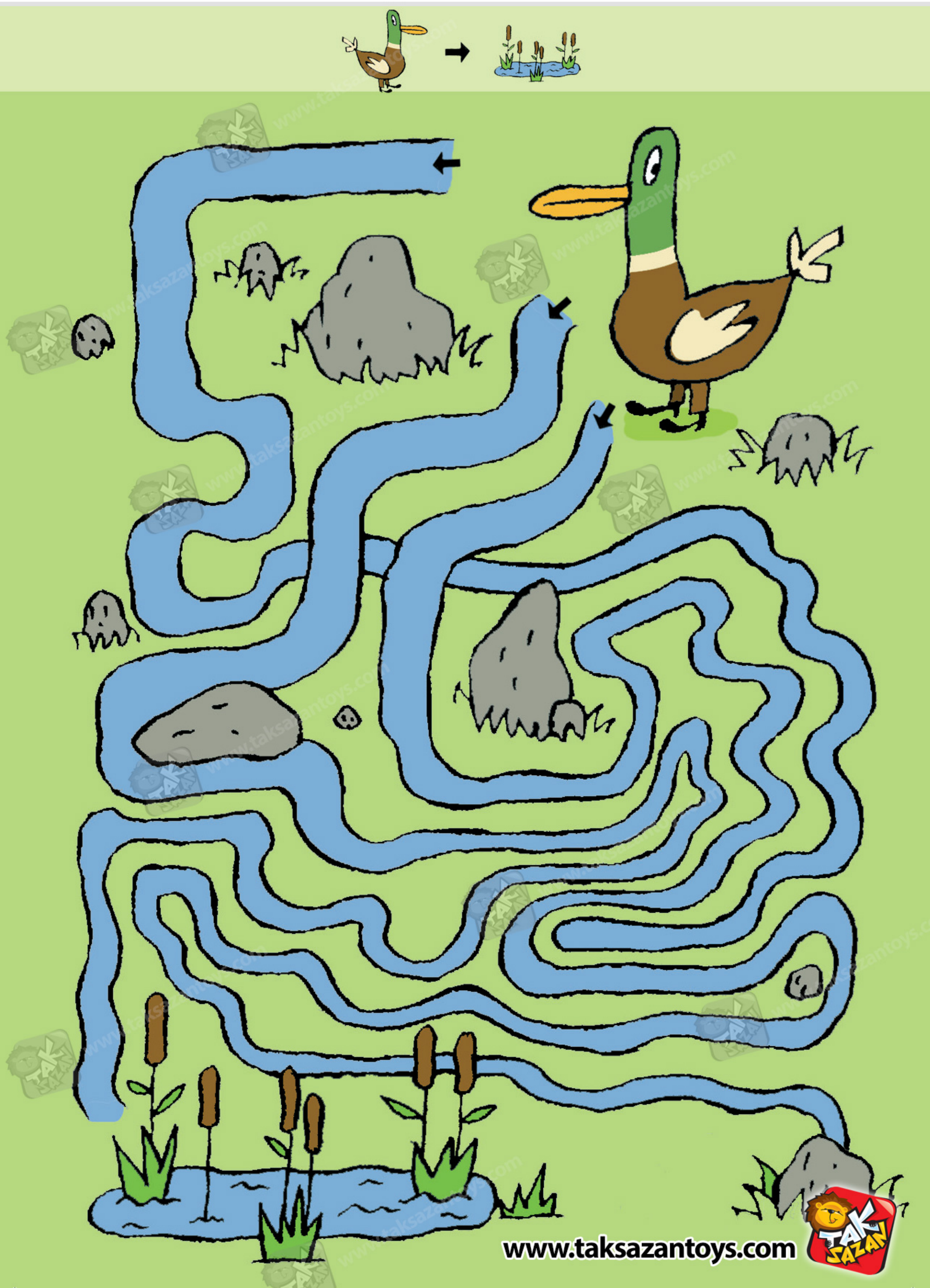

گربه باید از کدام راه توپ گلف را هدایت کند تا به چاله گلف برسد؟ آن را با مداد مشخص کن

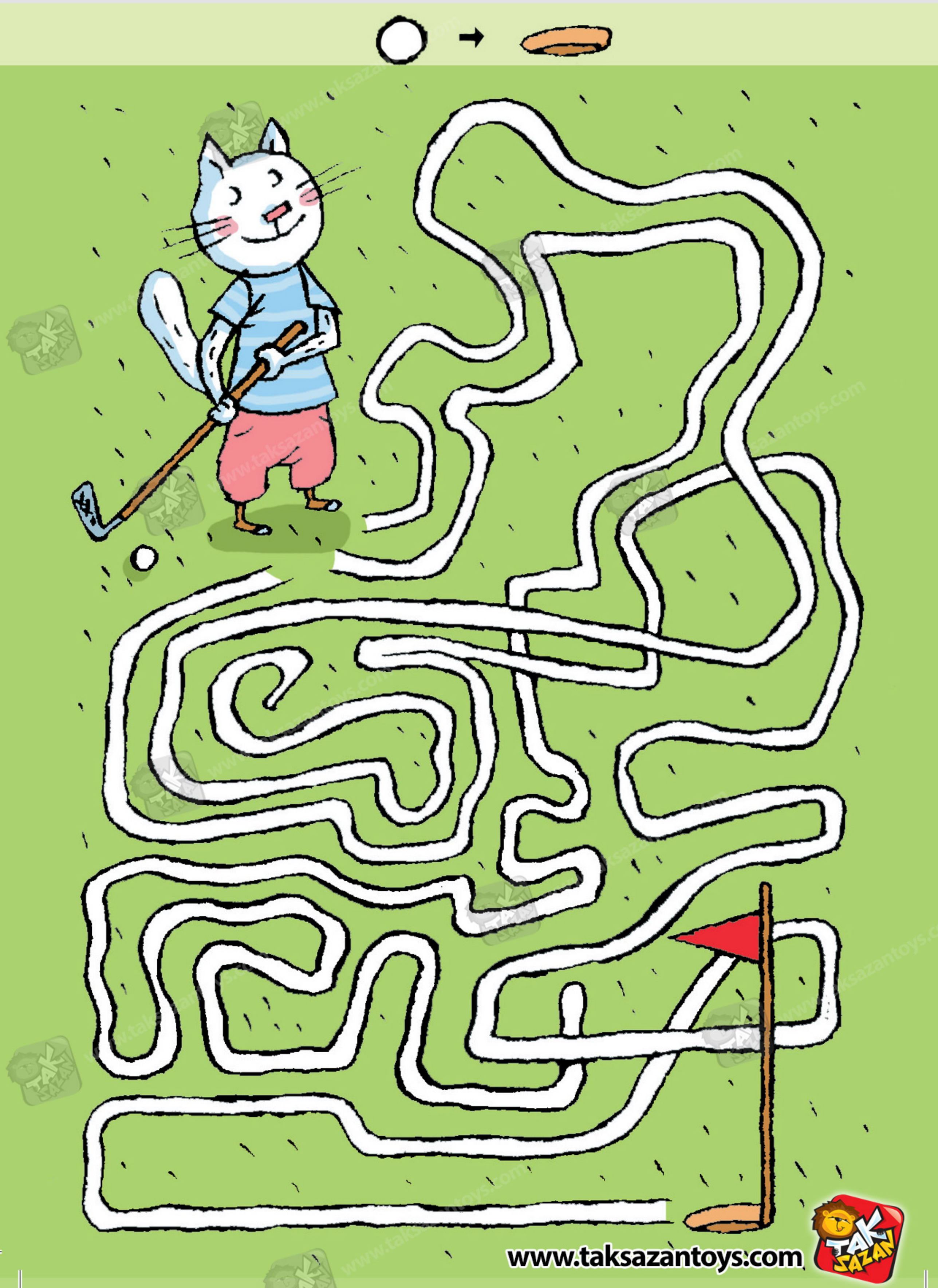

پسر هدیه دختر را در جایی پنهان کرده، دختر باید از کدام راه برود تا به هدیه برسد؟
آن را با مداد مشخص کن

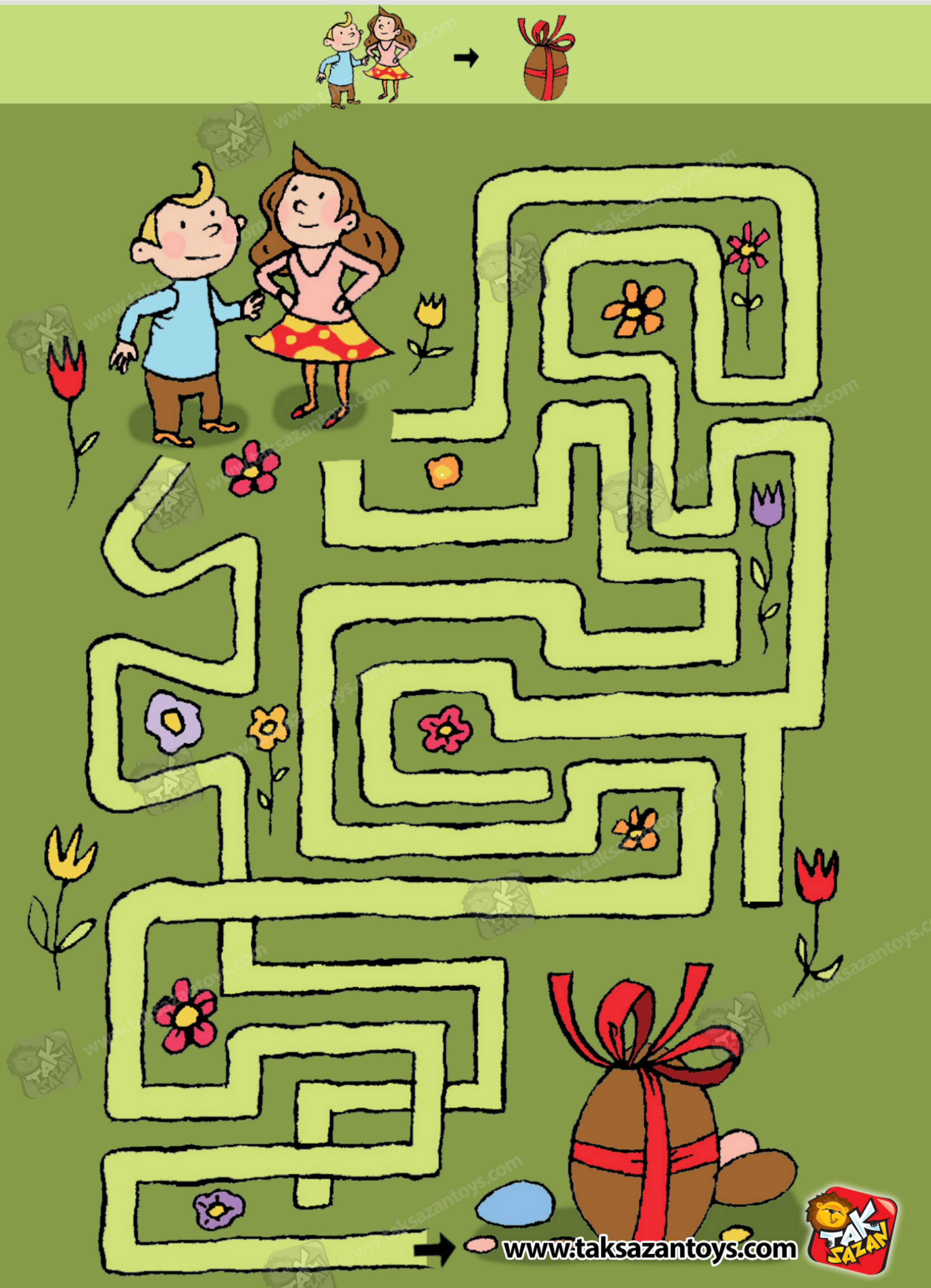

موش باید از کدام راه برود تا به پنیر برسد؟ آن را با مداد مشخص کن

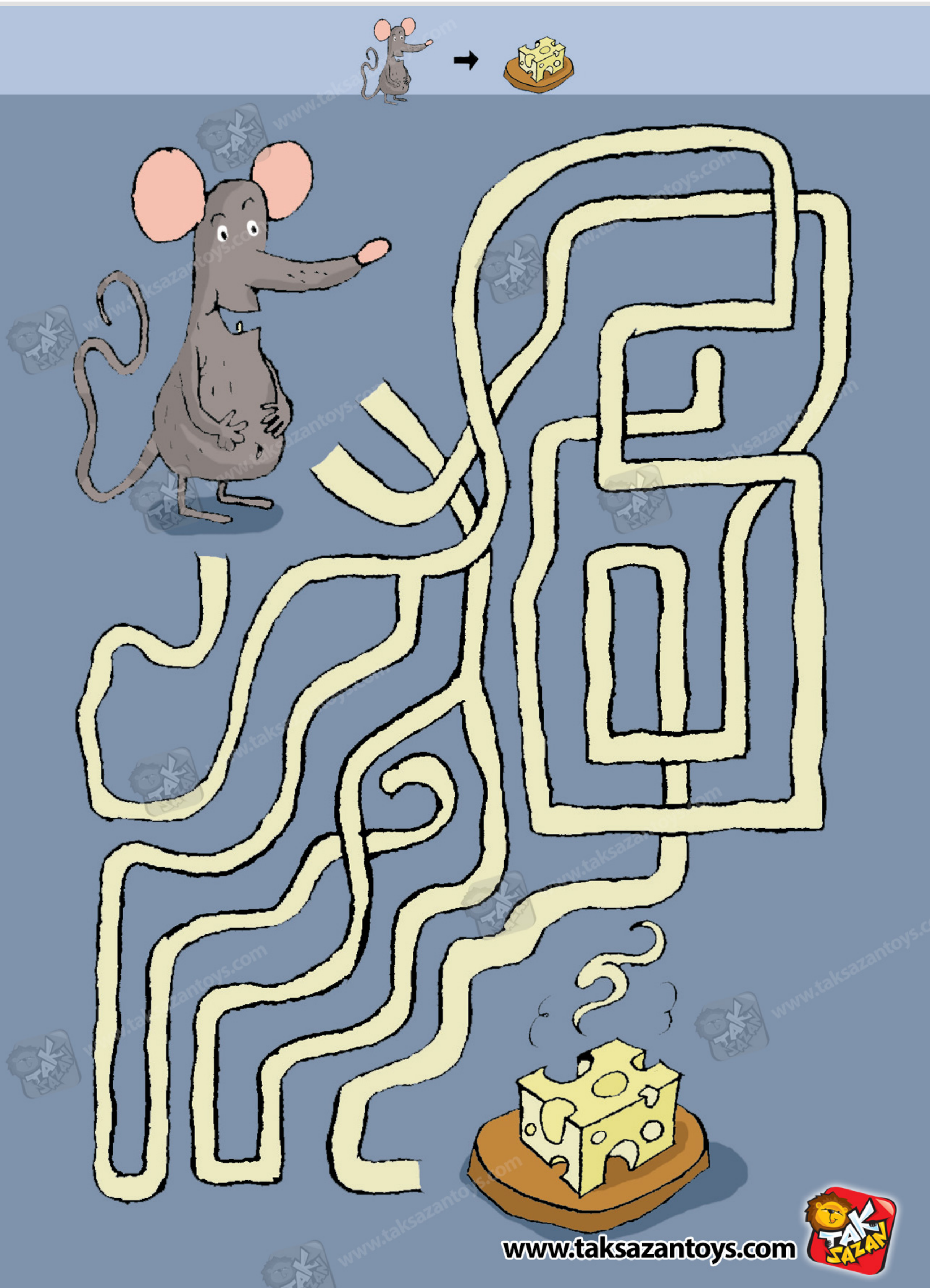

زنبور باید از کدام راه برود تا به کندو برسد؟ آن را با مداد مشخص کن

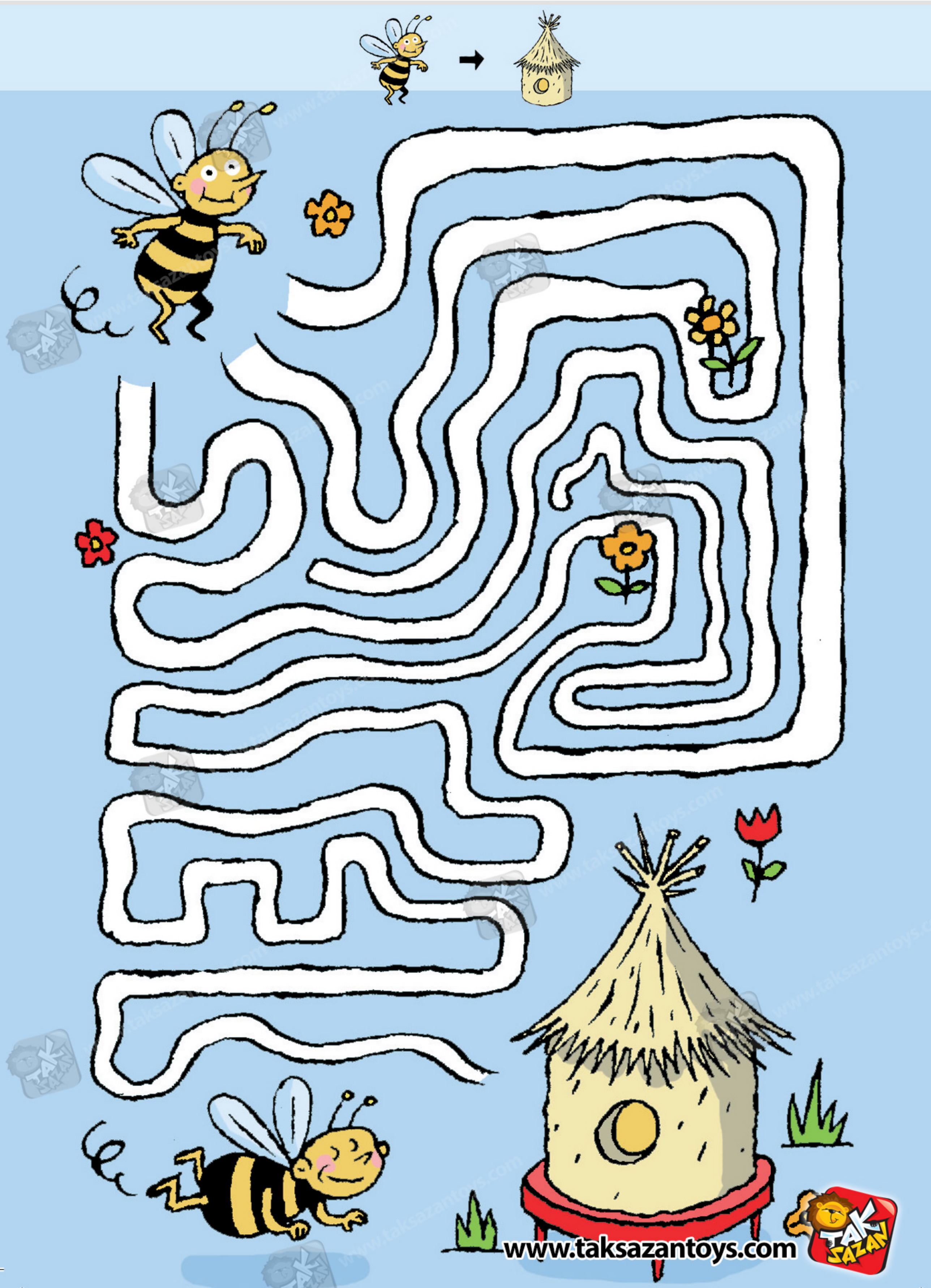

کلاغ باید از کدام راه برود تا به پنیر برسد؟ آن را با مداد مشخص کن

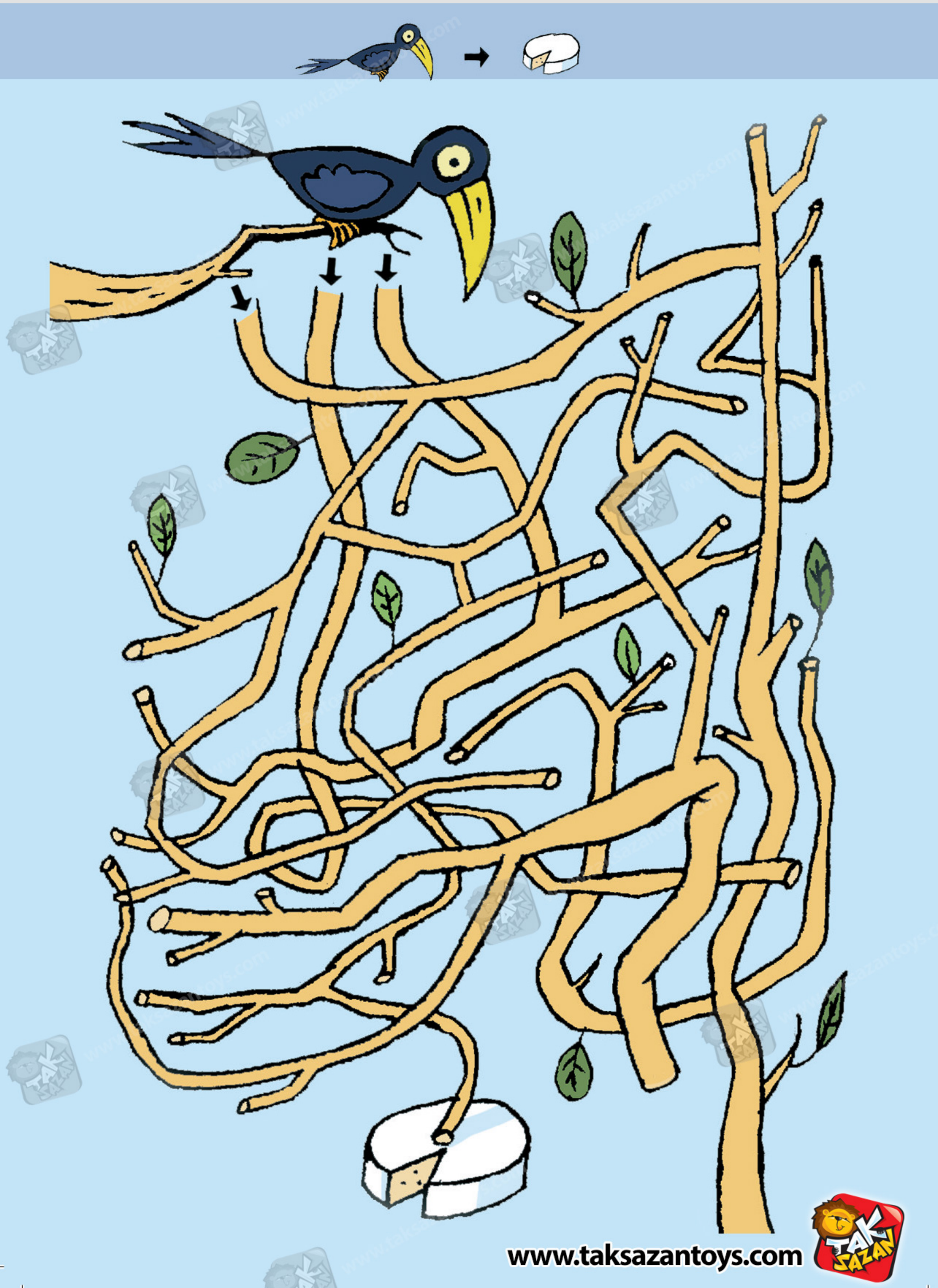